RITUELS MATHS 21

Numération

Ecris les nombres juste avant et juste après.

	57			78		69	

Calcul

4 + 4=	6+6 =	20 + 20 =	30 + 30=

Numération

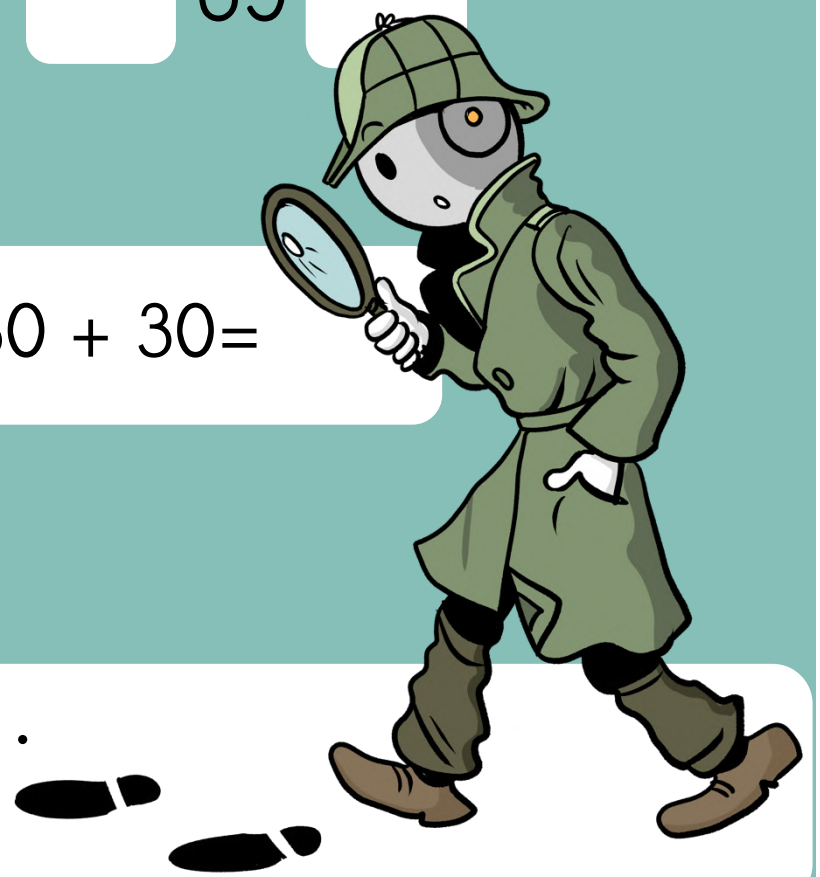

Tu as 30 cartes de 1 et 5 cartes de 10 .

Représente le nombre 68.

Bout de Gomme

RITUELS MATHS

22

Numération

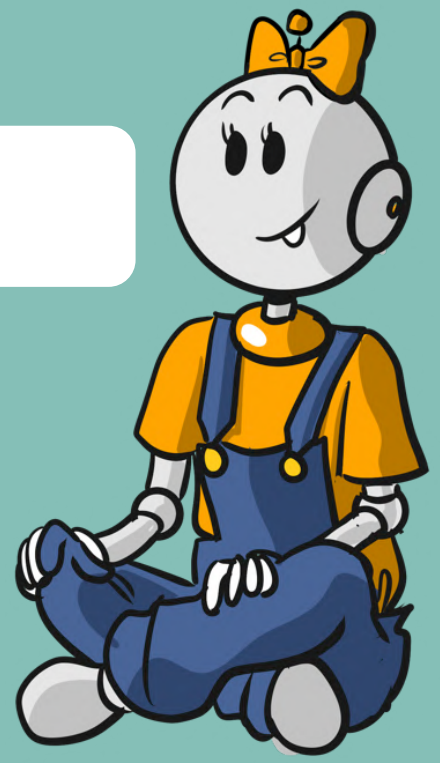

6u 7d =

2d 3d =

6 d =

79 u =

Calcul

Le double de 11 :

Le double de 32 :

Numération

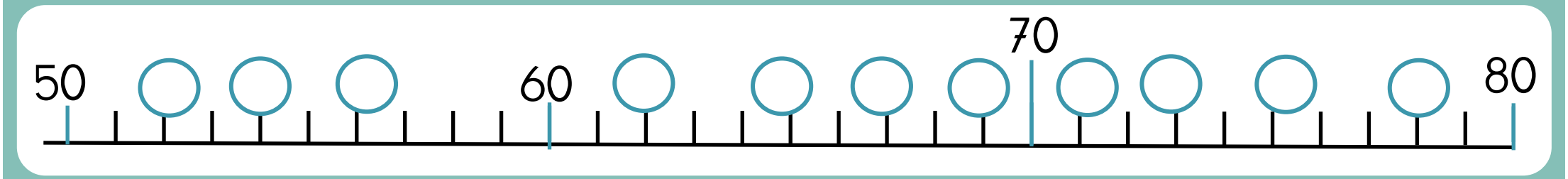

Place les nombres : 56 , 65, 67, 73, 75, 78

Bout de Gomme

RITUELS MATHS

23

Numération

Représente le nombre 76.

Calcul

16 + 16 =

13 + 13 =

24 + 24 =

Problème

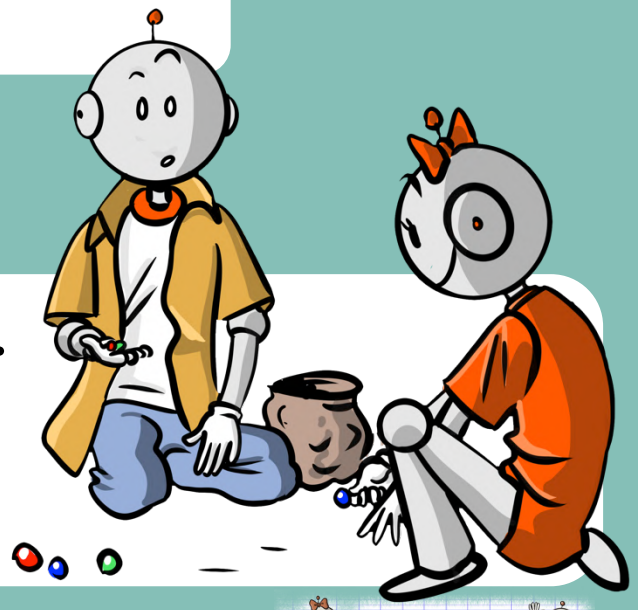

Tirobot a 12 billes. Robotine en a le double.

Combien de billes a Robotine?

Bout de Gomme

Numération

Combien d'argent àTirobot ?

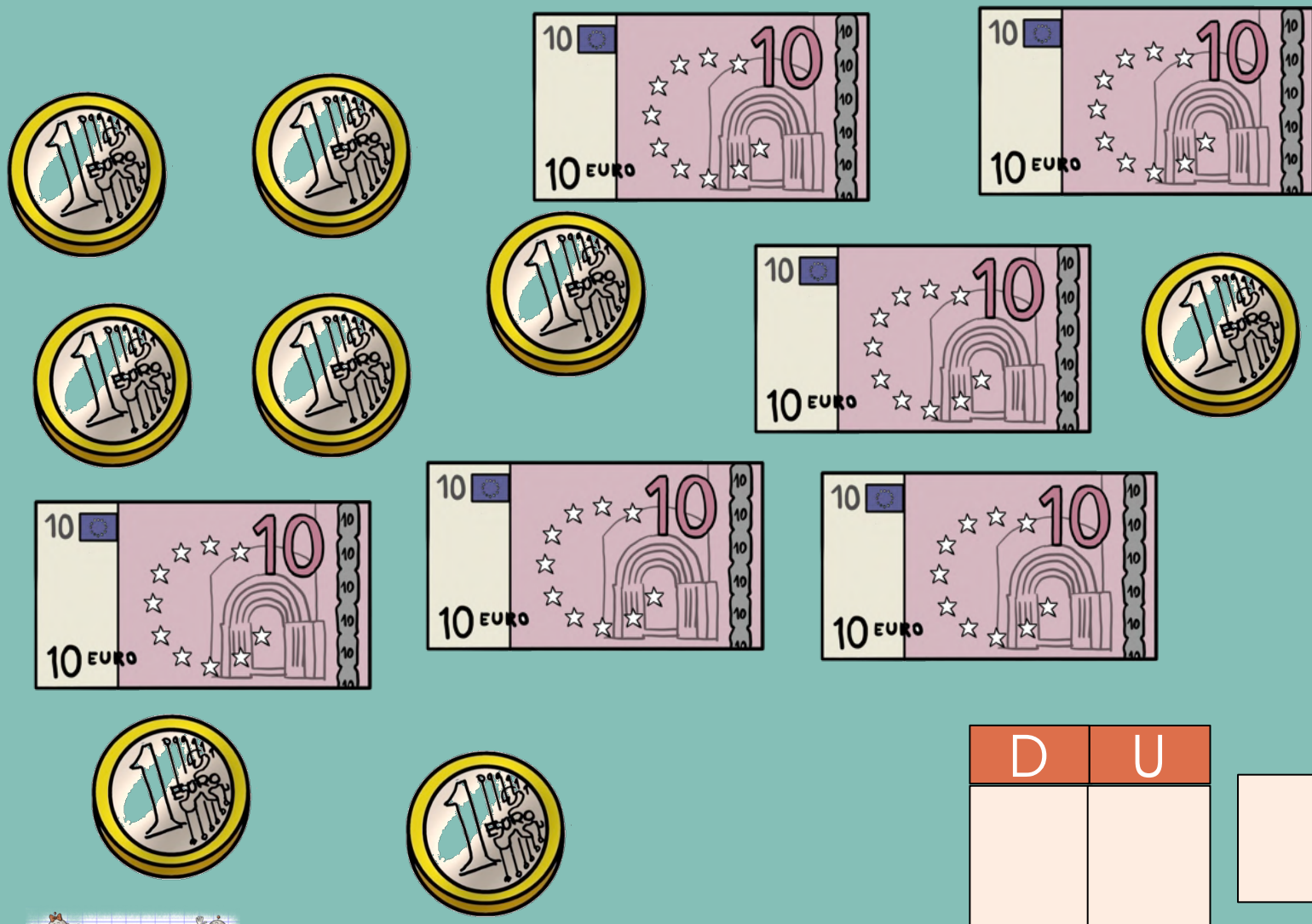

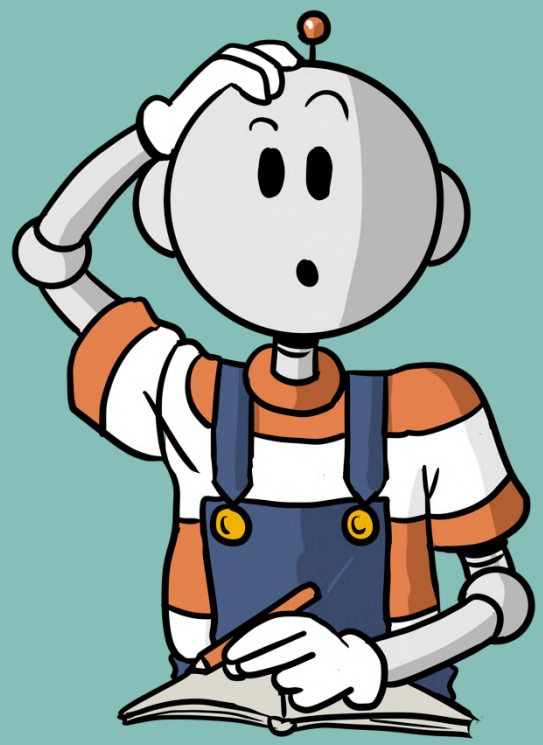

D	U

__ euros

Bout de Gomme